E-a　図形の特徴の発見

Ａシリーズの図形編を学習の後、
次の方眼紙を使い図形を書き、
その図形の特徴を示しなさい。

直角を書きなさい。

E-a　図形の特徴の発見

点方眼をつかって
平行線を書きなさい。

E−a　図形の特徴の発見

正方形を書き、特長を見つけなさい。

E-a　図形の特徴の発見

正方形を書き、特長を見つけなさい。

E-a　図形の特徴の発見

長方形を書き、特長を見つけなさい。

E-a　図形の特徴の発見

長方形を書き、特長を見つけなさい。

E-a　図形の特徴の発見

平行四辺形を書き、特長を見つけなさい。

E-a　図形の特徴の発見

平行四辺形を書き、特長を見つけなさい。

E−a　図形の特徴の発見

台形を書き、特長を見つけなさい。

E−a　図形の特徴の発見

台形を書き、特長を見つけなさい。

E−a　図形の特徴の発見

ひし形を書き、特長を見つけなさい。

E−a　図形の特徴の発見

ひし形を書き、特長を見つけなさい。

E−a　図形の特徴の発見

直角三角形を書き、特長を見つけなさい。

E-a　図形の特徴の発見

直角三角形を書き、特長を見つけなさい。

E−a　図形の特徴の発見

二等辺三角形を書き、特長を見つけなさい。

E-a　図形の特徴の発見

二等辺三角形を書き、特長を見つけなさい。

E-a　図形の特徴の発見

直角二等辺三角形を書き、特長を見つけなさい。

E-a　図形の特徴の発見

直角二等辺三角形を書き、特長を見つけなさい。

E-a　図形の特徴の発見

不等辺三角形を書き、特長を見つけなさい。

E-a　図形の特徴の発見

不等辺三角形を書き、特長を見つけなさい。