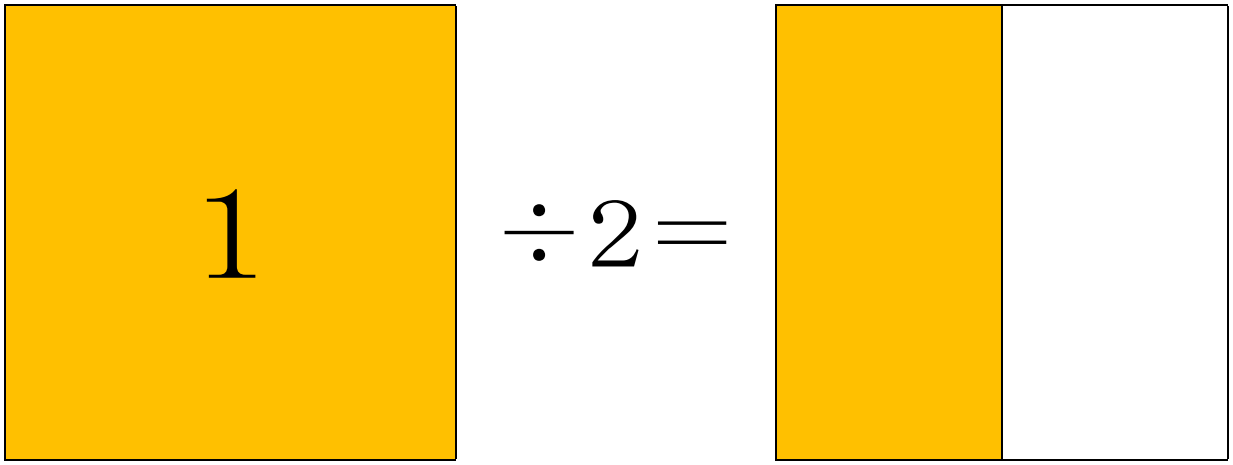

1 を

同じ大きさに２つに分けた１つ分を示しなさい。

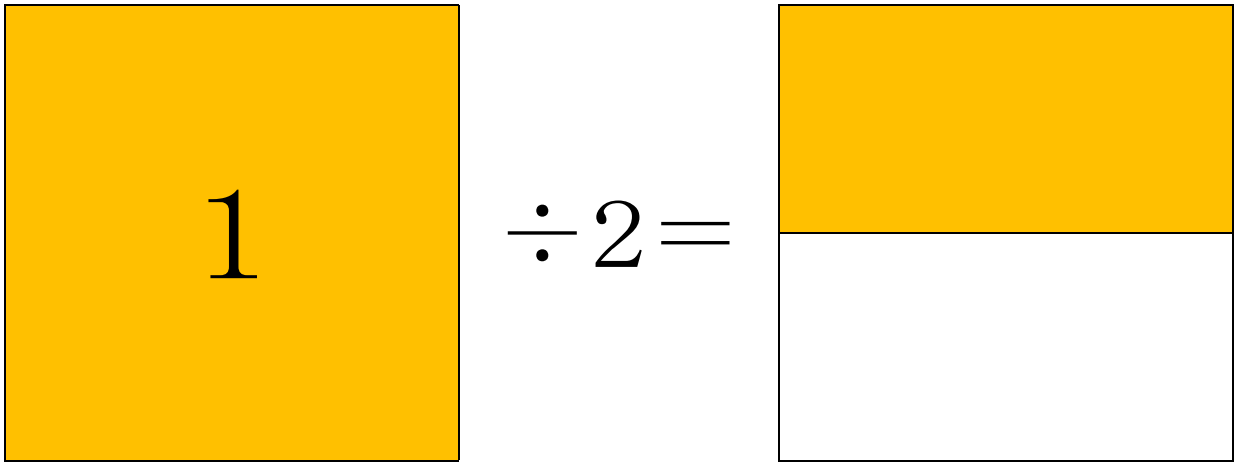

1 を

同じ大きさに２つに分けた１つ分を示しなさい。

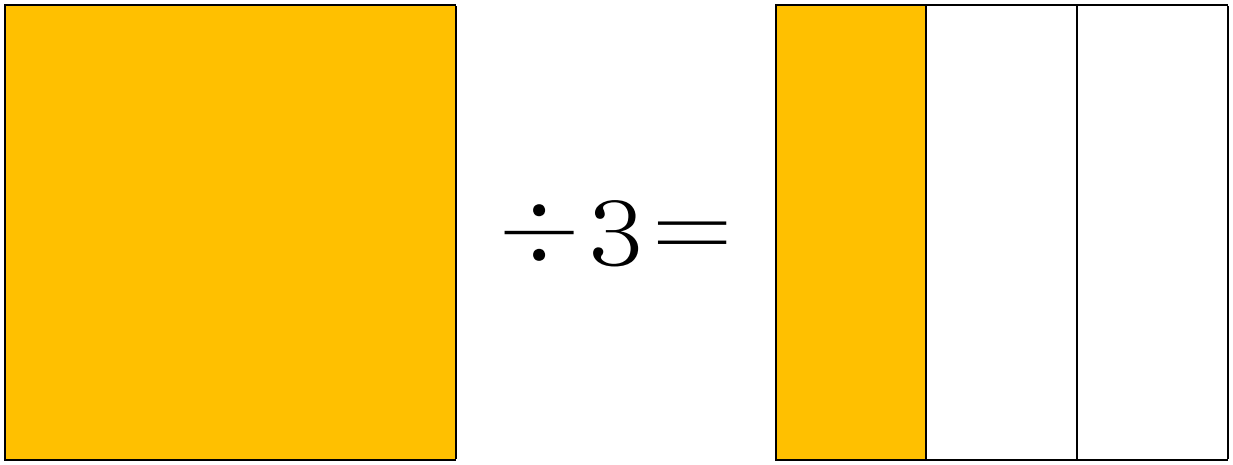

1 を

同じ大きさに3つに分けた1つ分を示しなさい。

1 を

同じ大きさに3つに分けた1つ分を示しなさい。

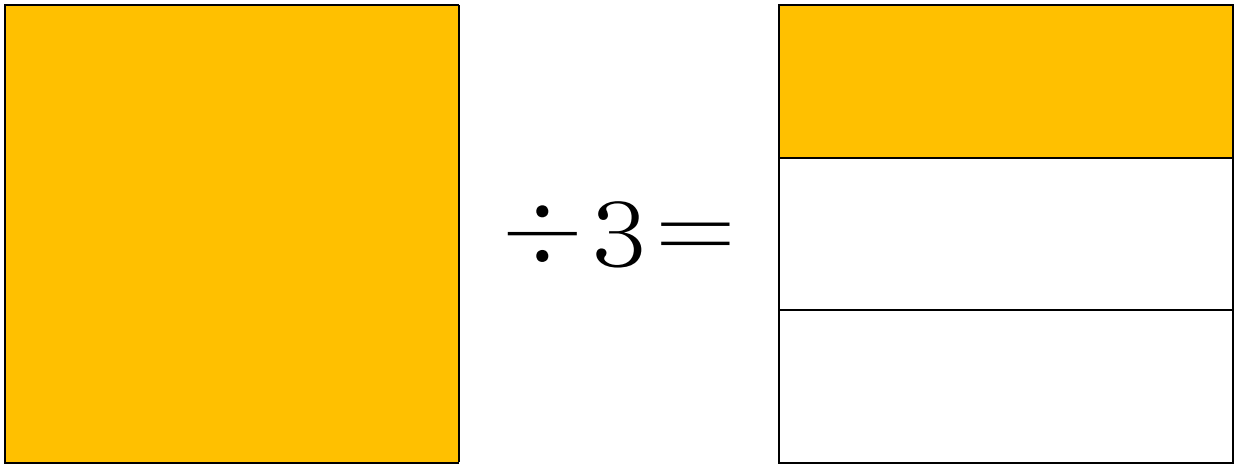

１を同じ大きさに３つに分けた１つ分を示しなさい。

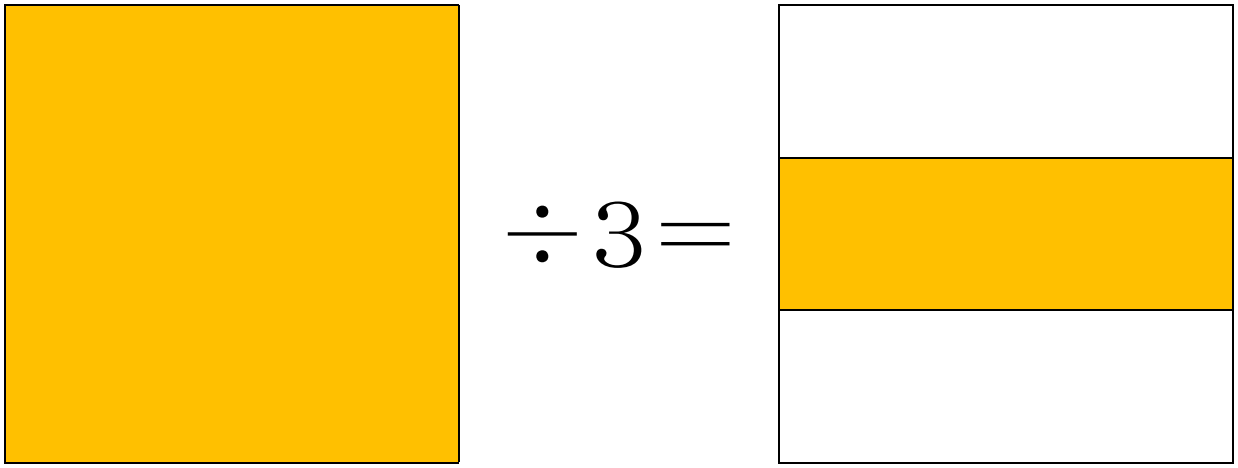

１を同じ大きさに３つに分けた１つ分を示しなさい。

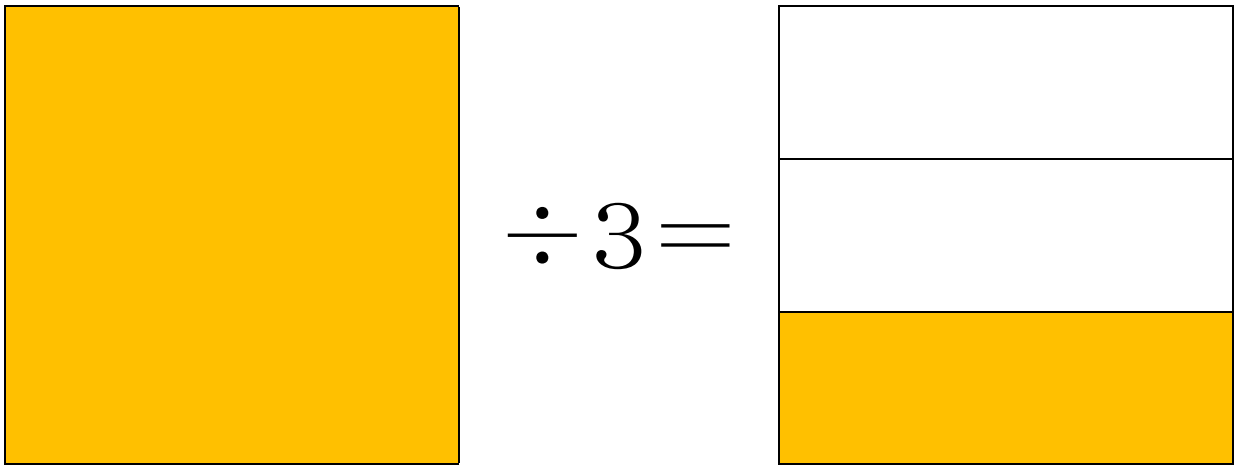

1 を同じ大きさに 4 つに分けた 1 つ分を示しなさい。

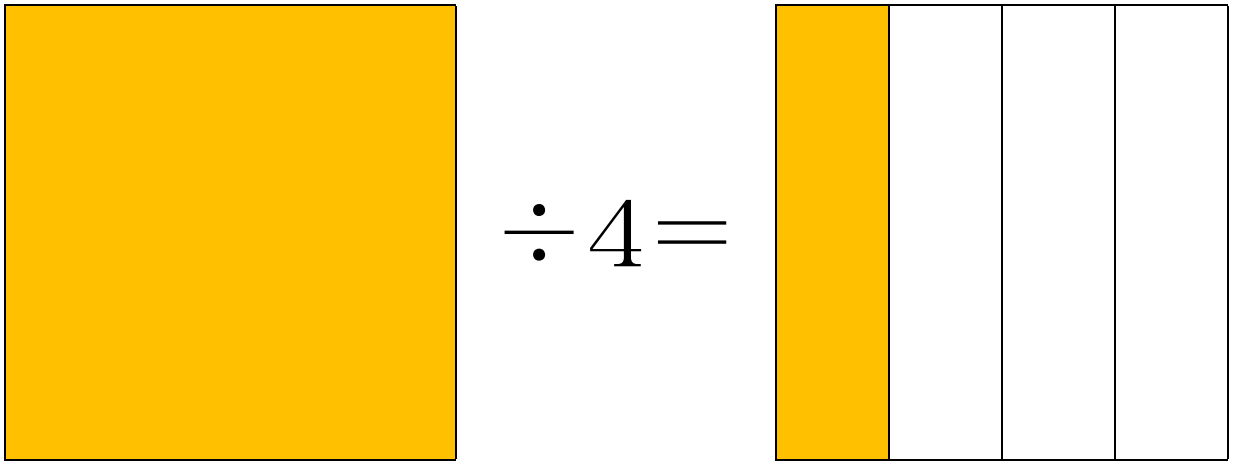

1 を同じ大きさに 4 つに分けた 1 つ分を示しなさい。

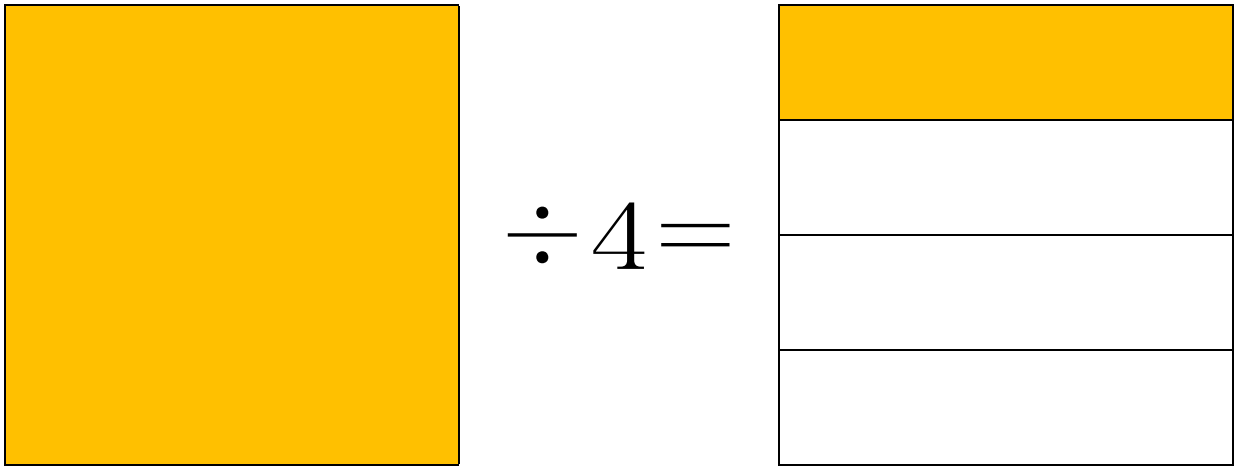

1 を同じ大きさに 4 つに分けた 1 つ分を示しなさい。

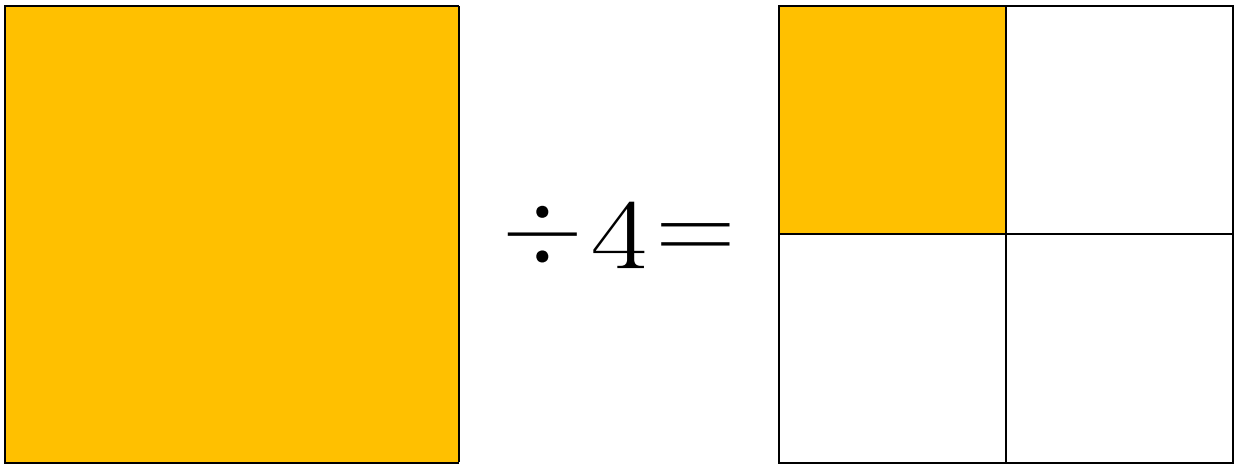

1 を同じ大きさに 5 つに分けた 1 つ分を示しなさい。

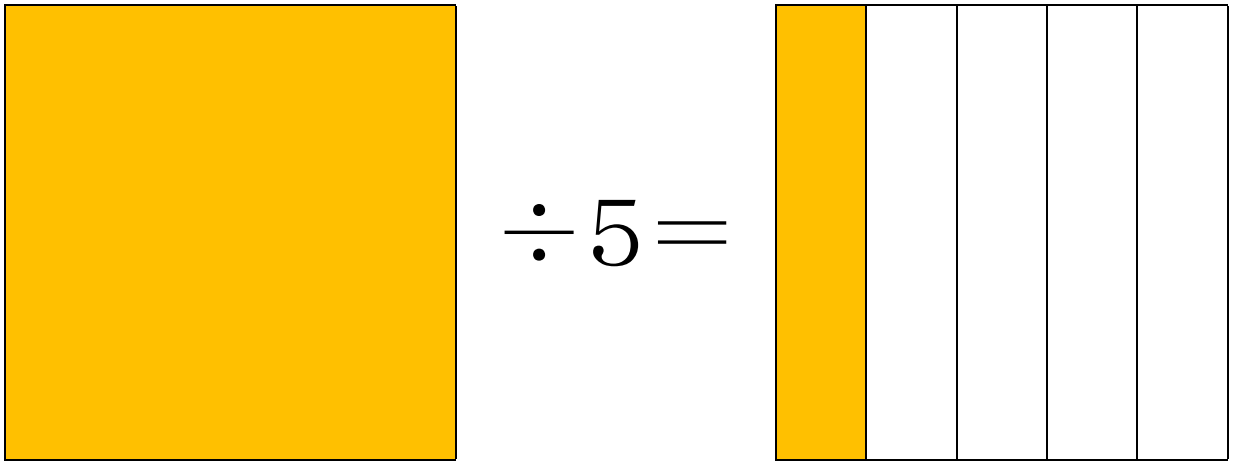

1 を同じ大きさに 5 つに分けた 1 つ分を示しなさい。

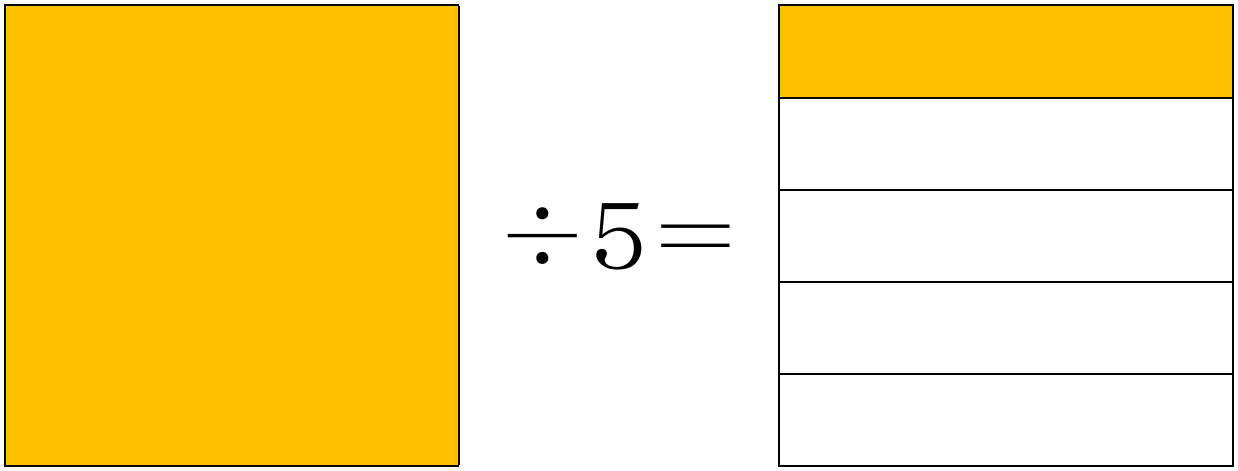

1 を同じ大きさに **6 つ** に分けた **1 つ分** を示しなさい。

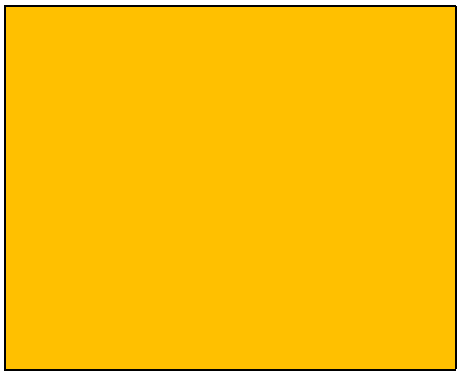

÷6＝

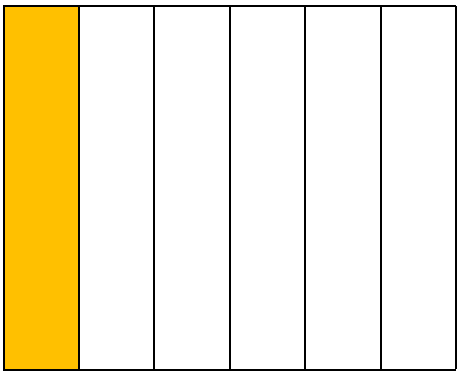

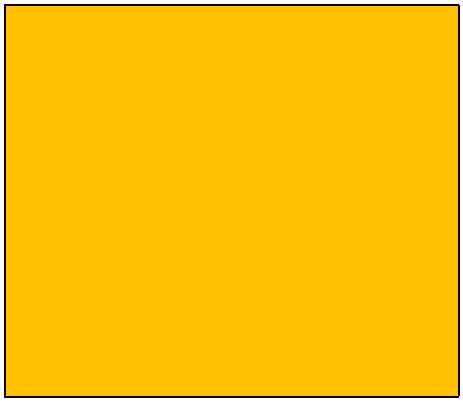

÷6＝

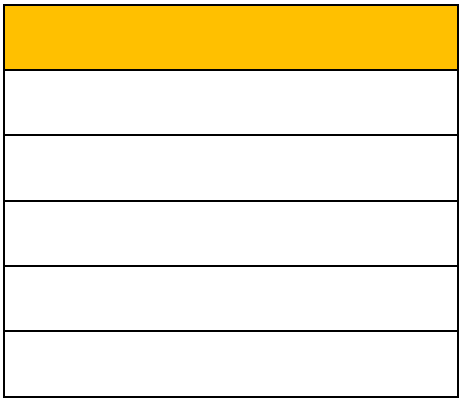

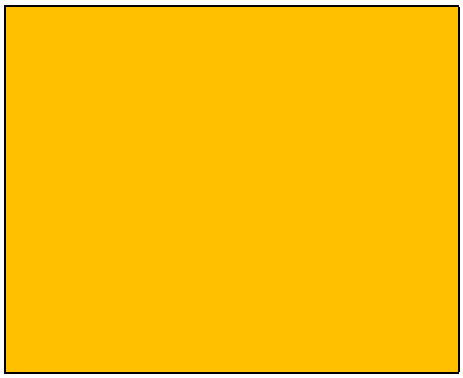

÷6＝

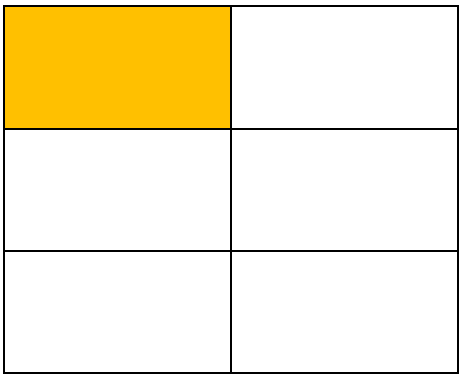

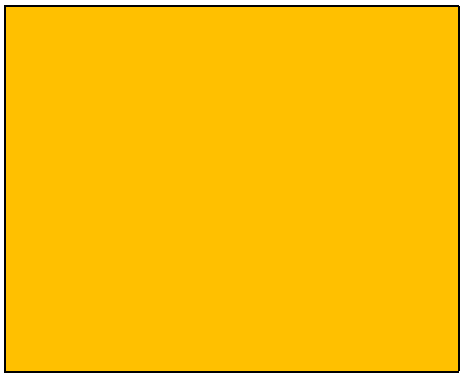

÷6＝

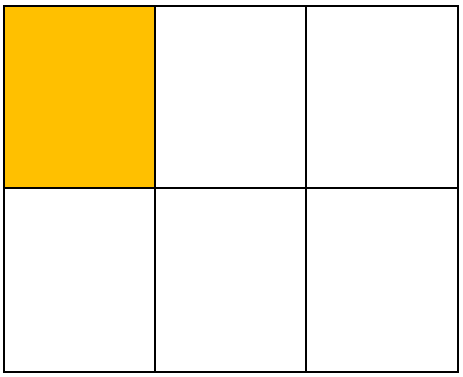

１を**同じ大きさ**に２つに分けた１つ分を示しなさい。

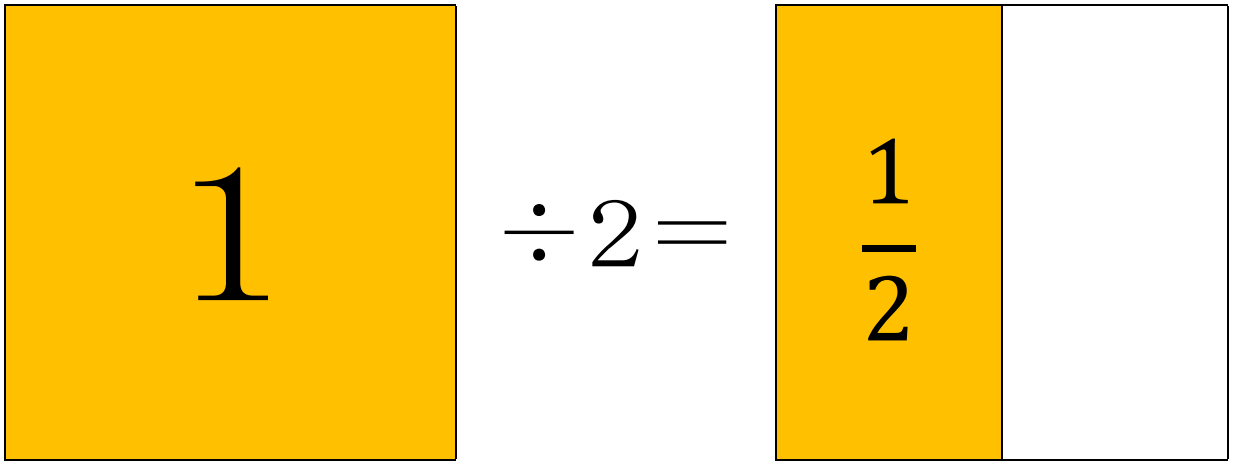

１を同じ大きさに２つに分けた１つ分を示しなさい。

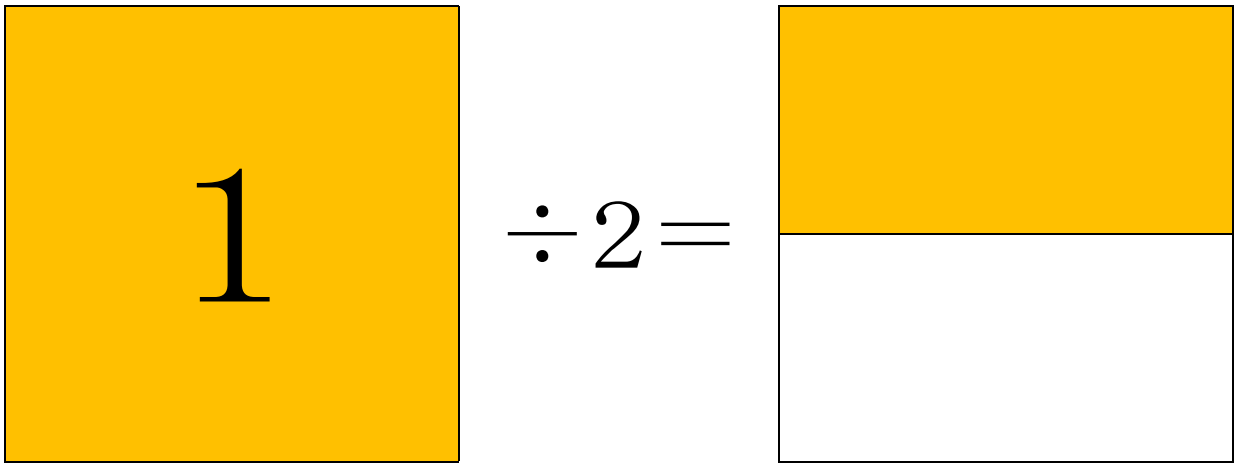

1 を同じ大きさに 3 つに分けた 1 つ分を示しなさい。

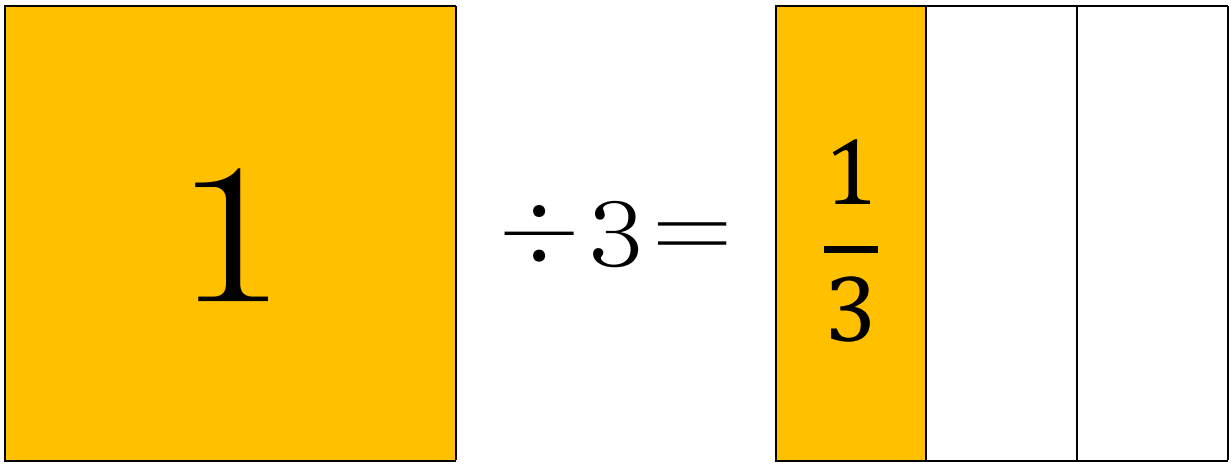

1 を同じ大きさに 3 つに分けた 1 つ分を示しなさい。

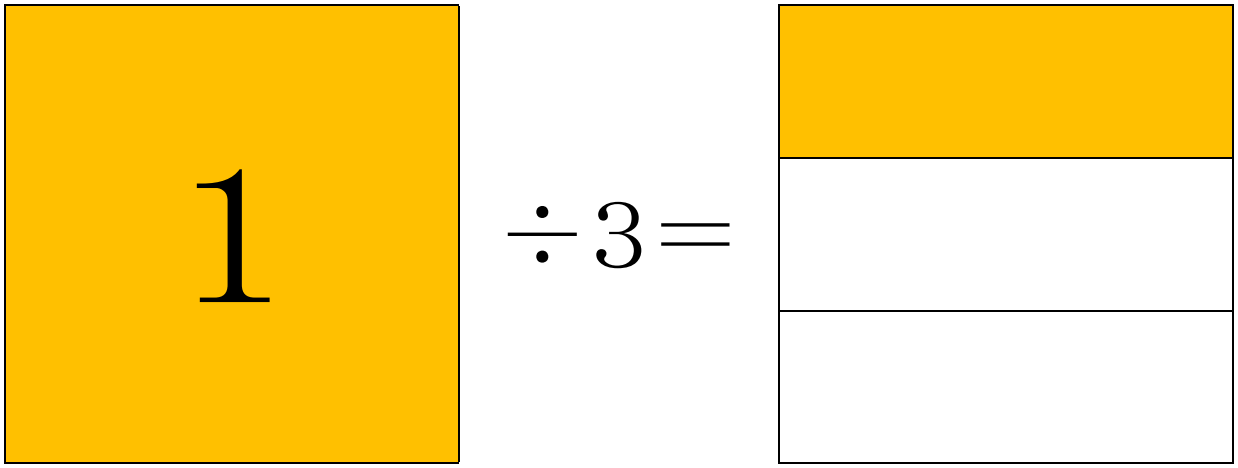

1 を同じ大きさに 3 つに分けた 1 つ分を示しなさい。

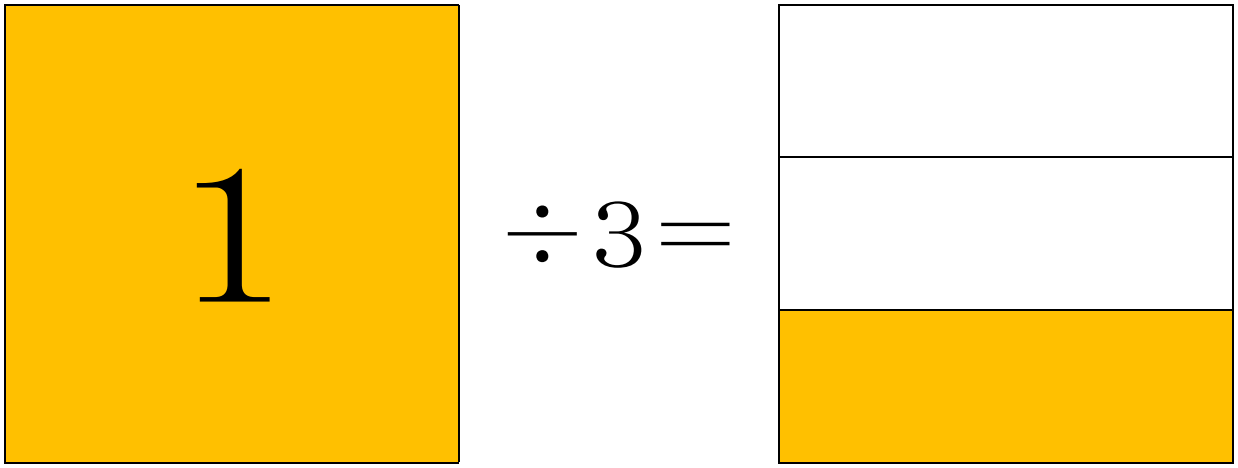

1 を同じ大きさに 4 つに分けた 1 つ分を示しなさい。

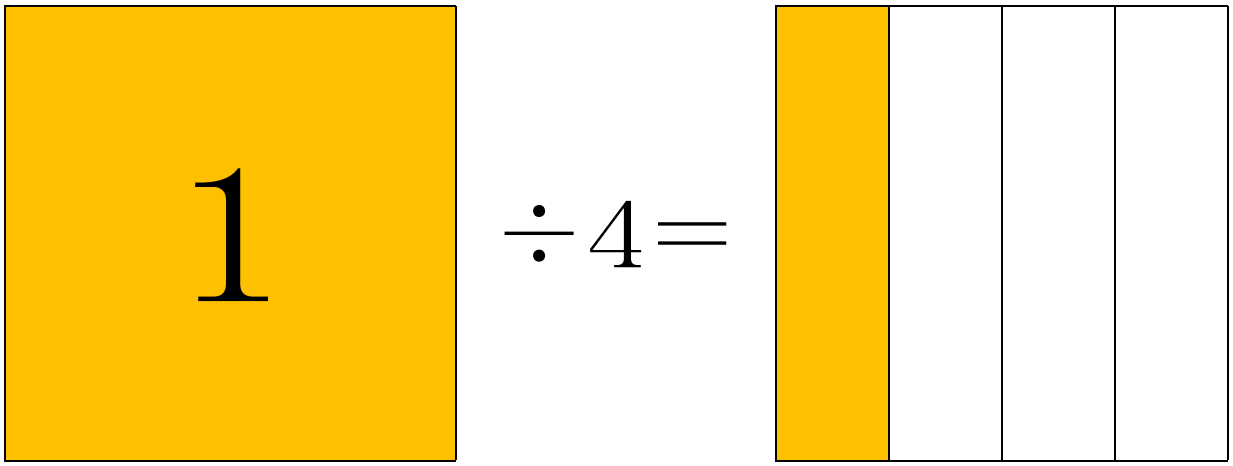

1 を同じ大きさに 4 つに分けた 1 つ分を示しなさい。

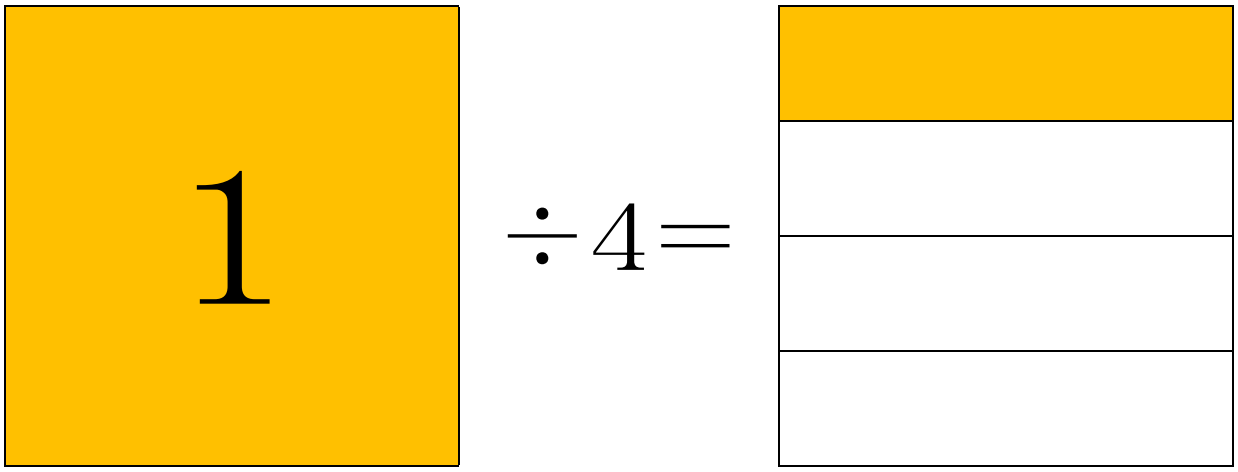

1 を同じ大きさに 4 つに分けた 1 つ分を示しなさい。

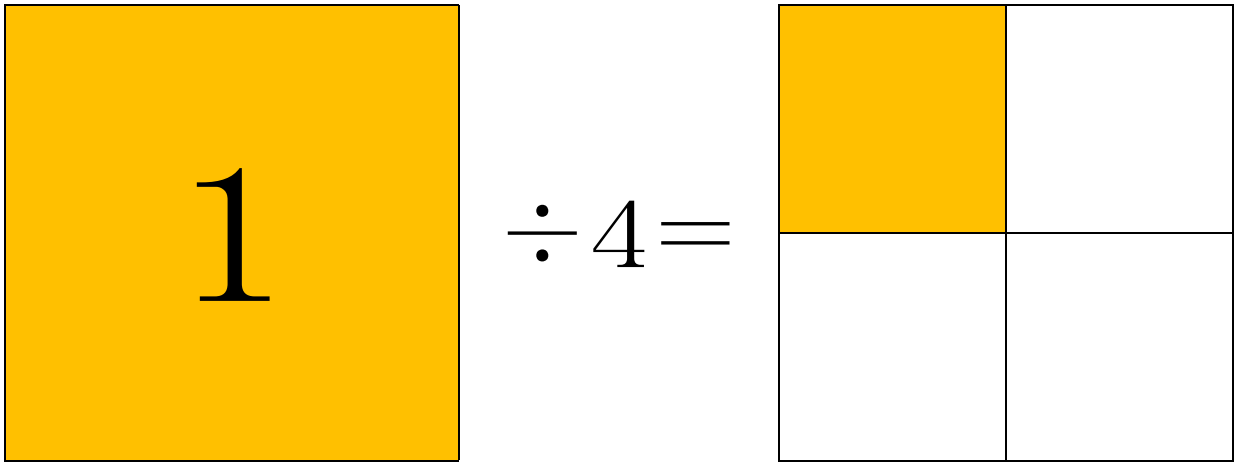

1 を同じ大きさに 5 つに分けた 1 つ分を示しなさい。

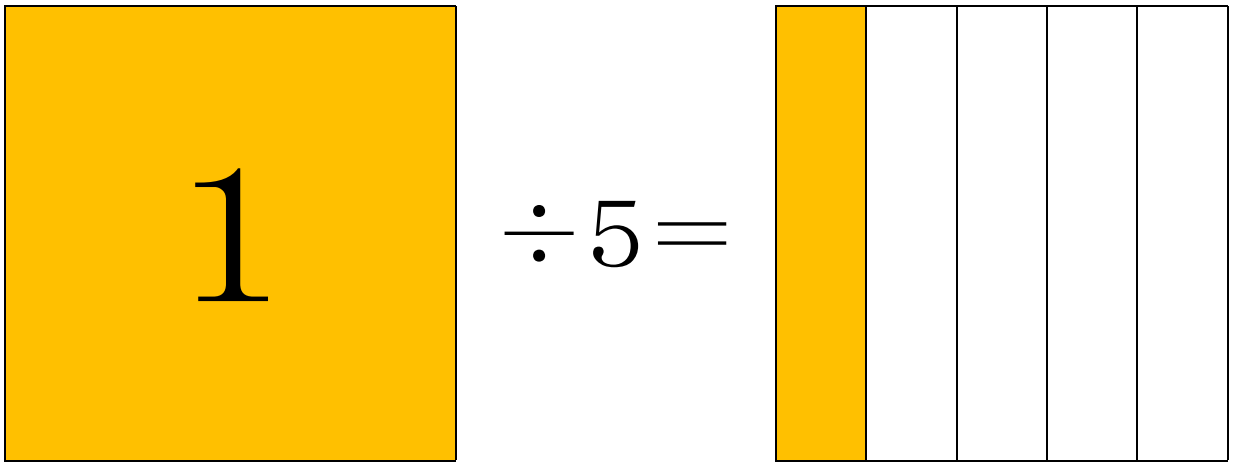

1 を同じ大きさに 5 つに分けた 1 つ分を示しなさい。

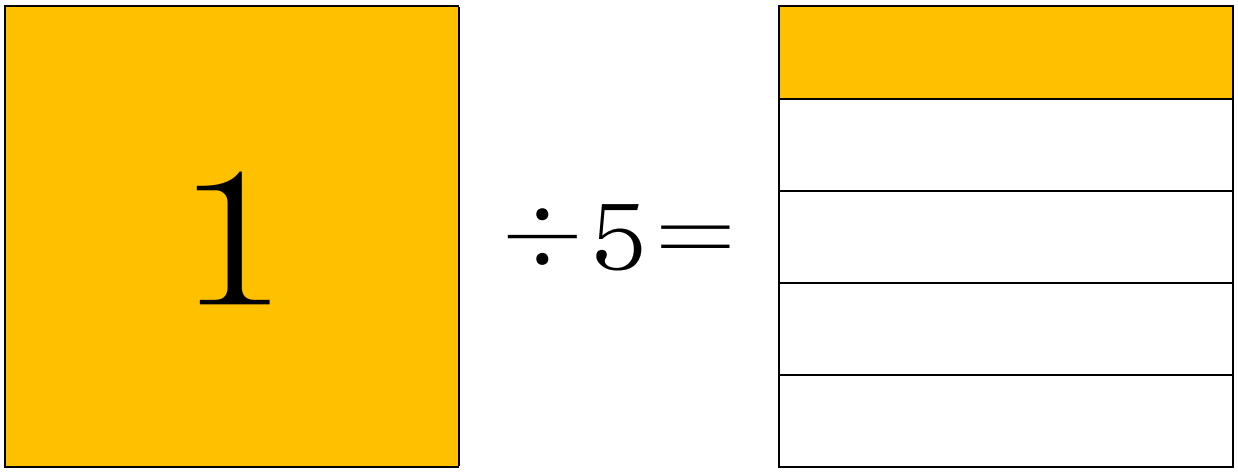

１ を同じ大きさに **６つ** に分けた **１つ分** を示しなさい。

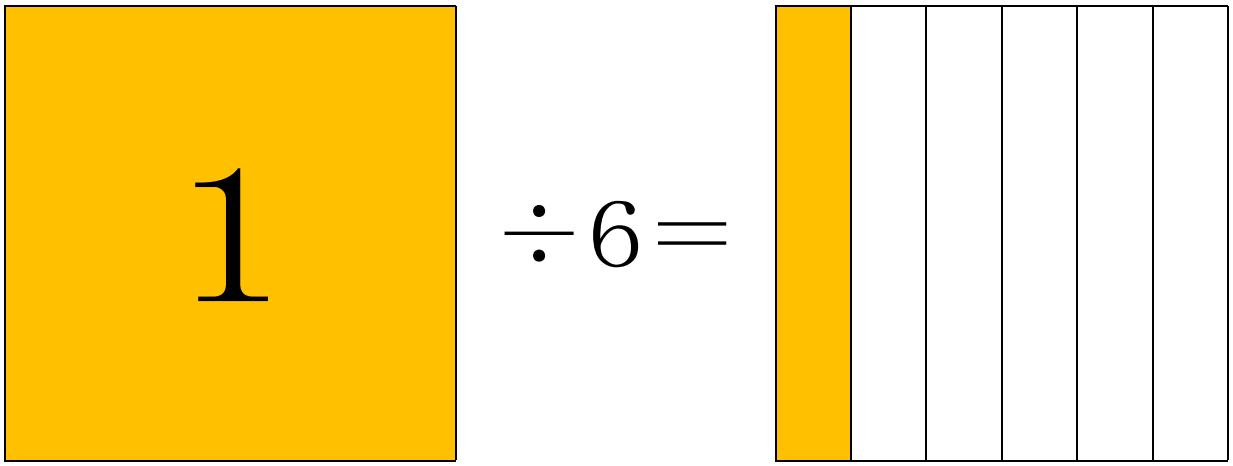

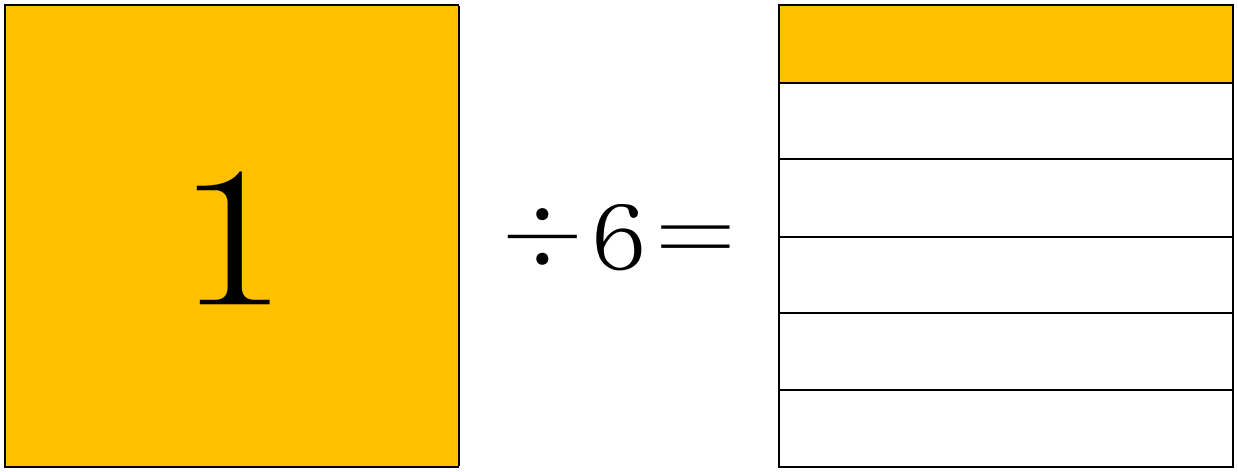

１を同じ大きさに６つに分けた１つ分を示しなさい。

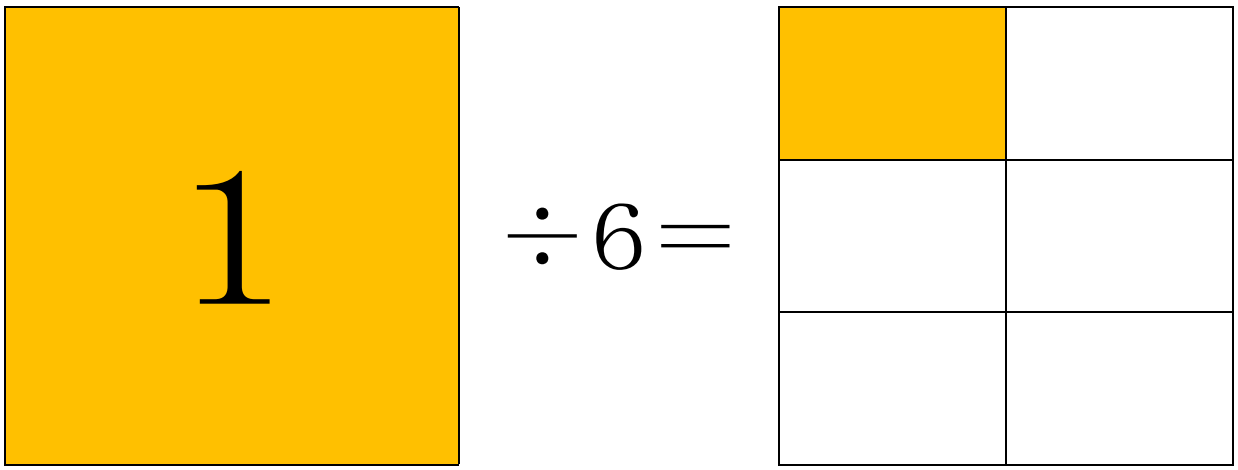

１を同じ大きさに６つに分けた１つ分を示しなさい。

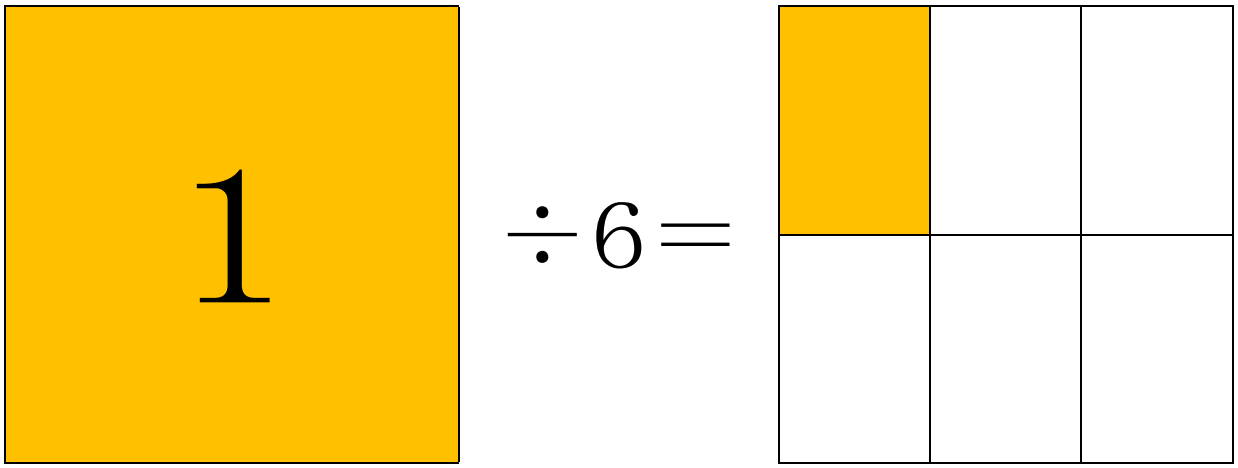